II/III BPDP zajęcia ogólnorozwojowe

Bartuś dla ciebie przesyłam 2 zadania. Proszę wykonaj i napisz czy się udało.

1)

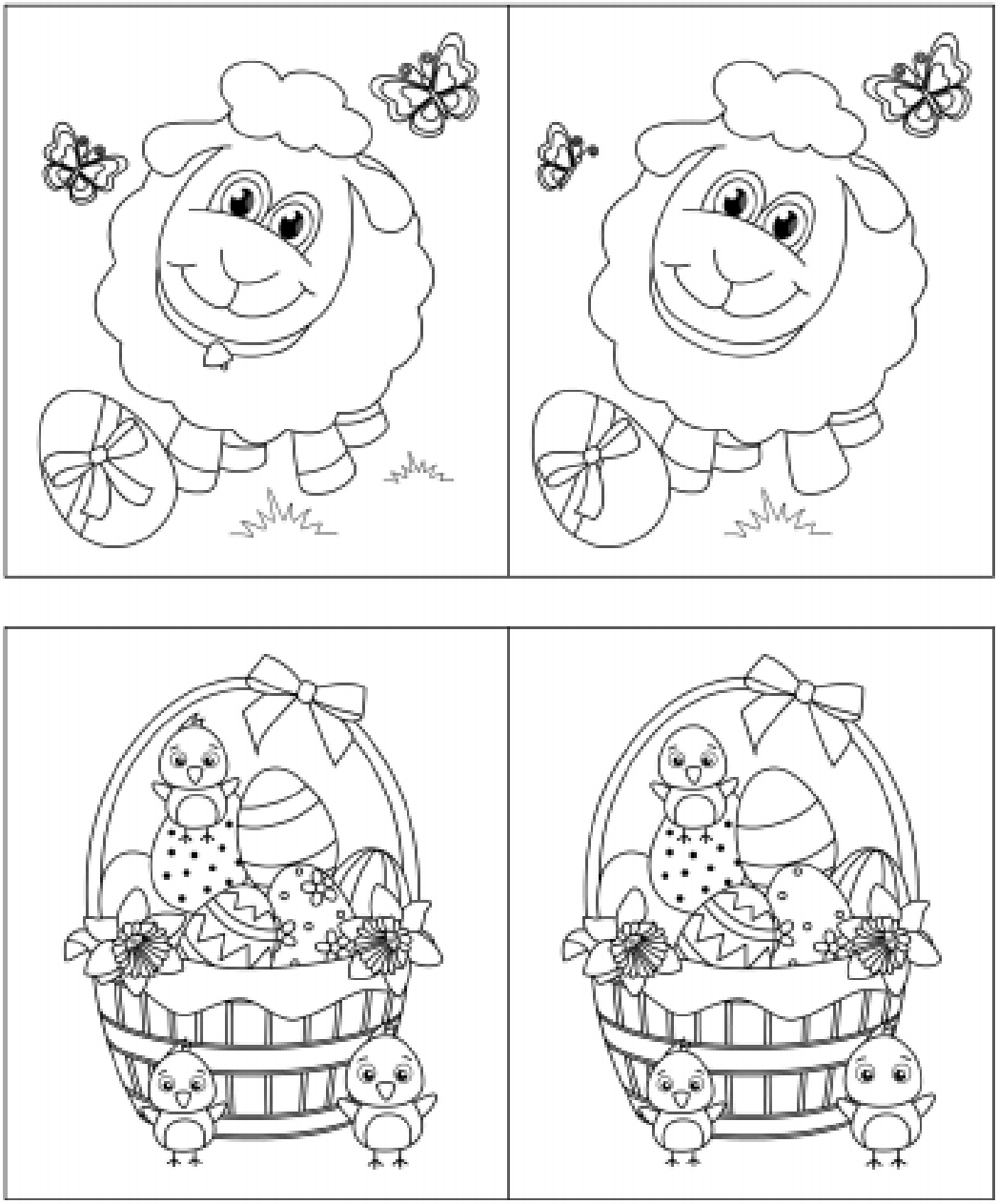

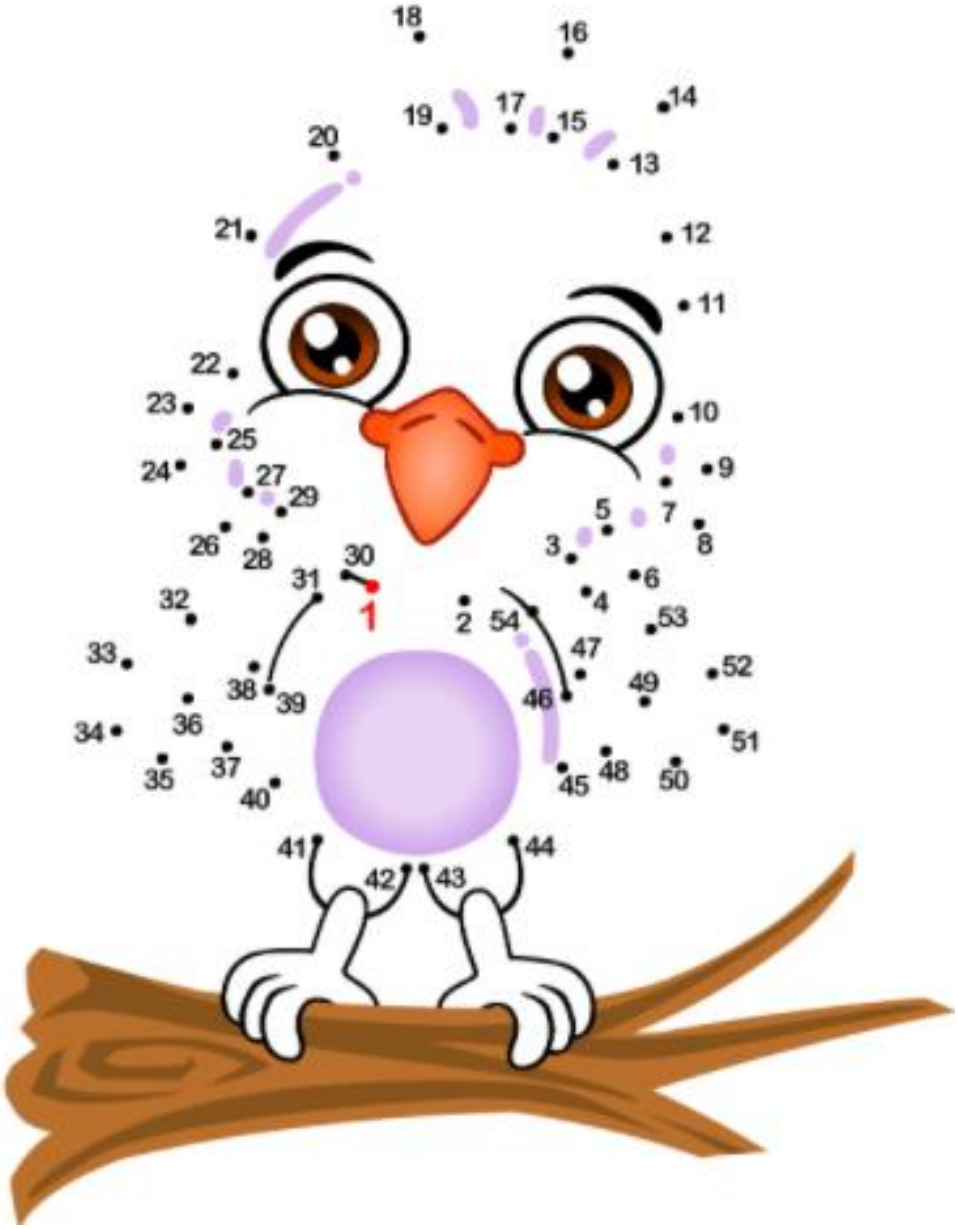

Proszę znajdź 5 różnic pomiędzy obrazkami
2) Połącz ze sobą kropki licząc od 1 do 54

Znajdź 5 różnic

Pozdrawiam Cię serdecznie,